SCIENCES

La matière organique

Chapitre 2 : matière, mouvement, énergie, information

Un prof d z'Écoles

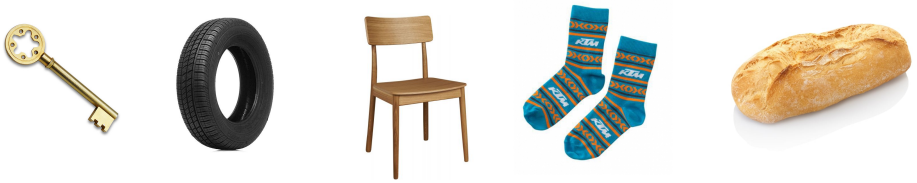

Parmi ces objets, entoure celui qui n'est pas constitué de matière organique. Justifie en expliquant l'origine des autres objets.

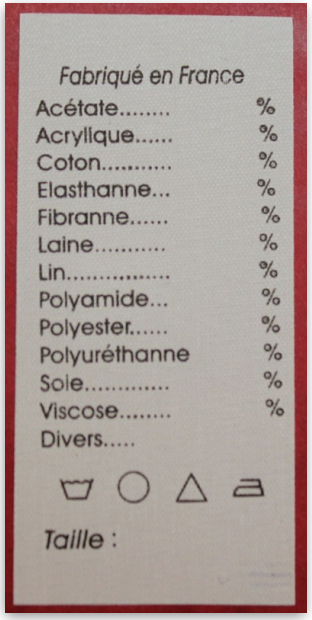

Observe cette étiquette de vêtement. Retrouve les 4 matières organiques et indique si elles sont d'origine animale ou végétale.

_____

_____

_____

_____

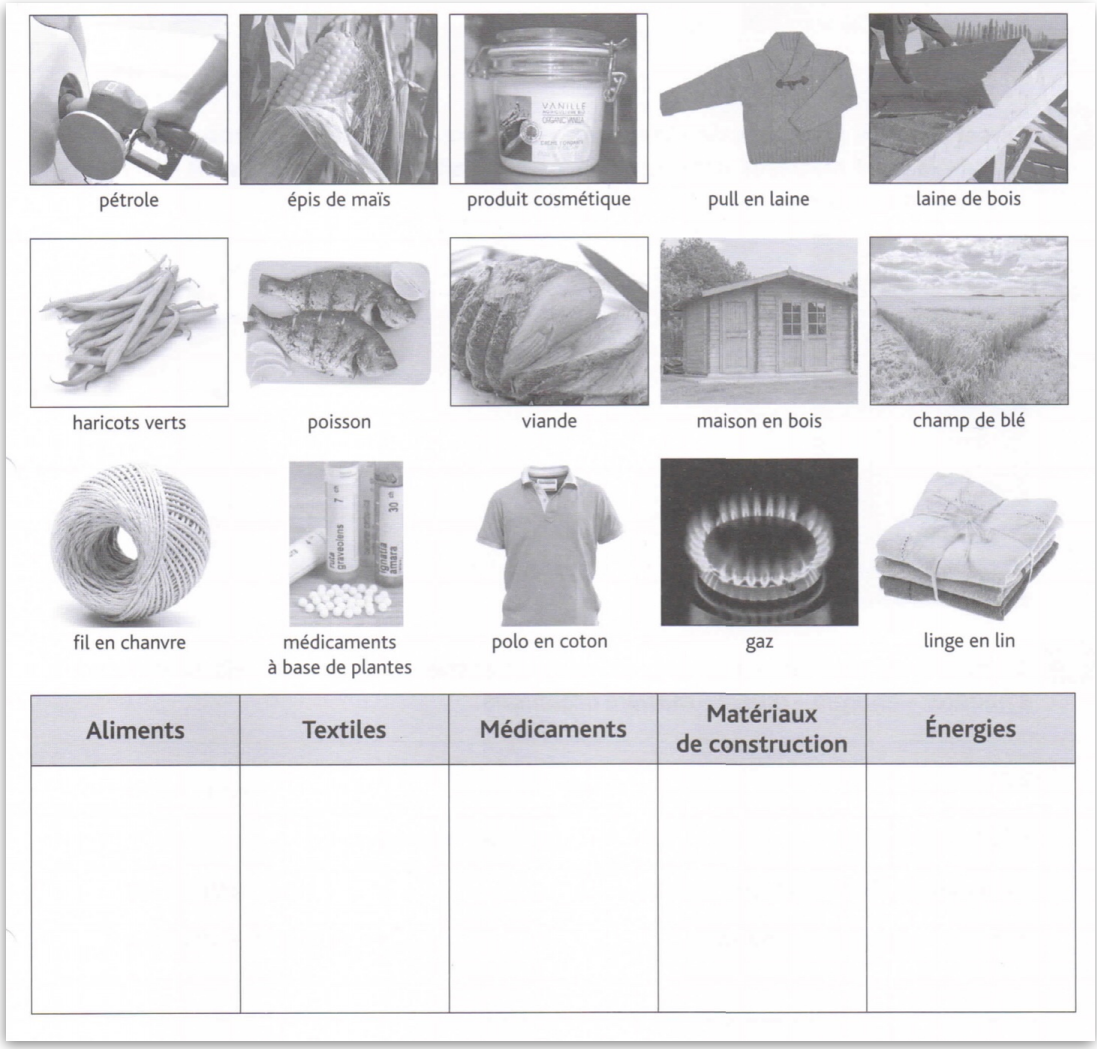

Observe ces photos (utilisation de la matière organique par l'homme) et classe les dans le tableau.

Aliments	Textiles	Médicaments	Matériaux de construction	Énergies

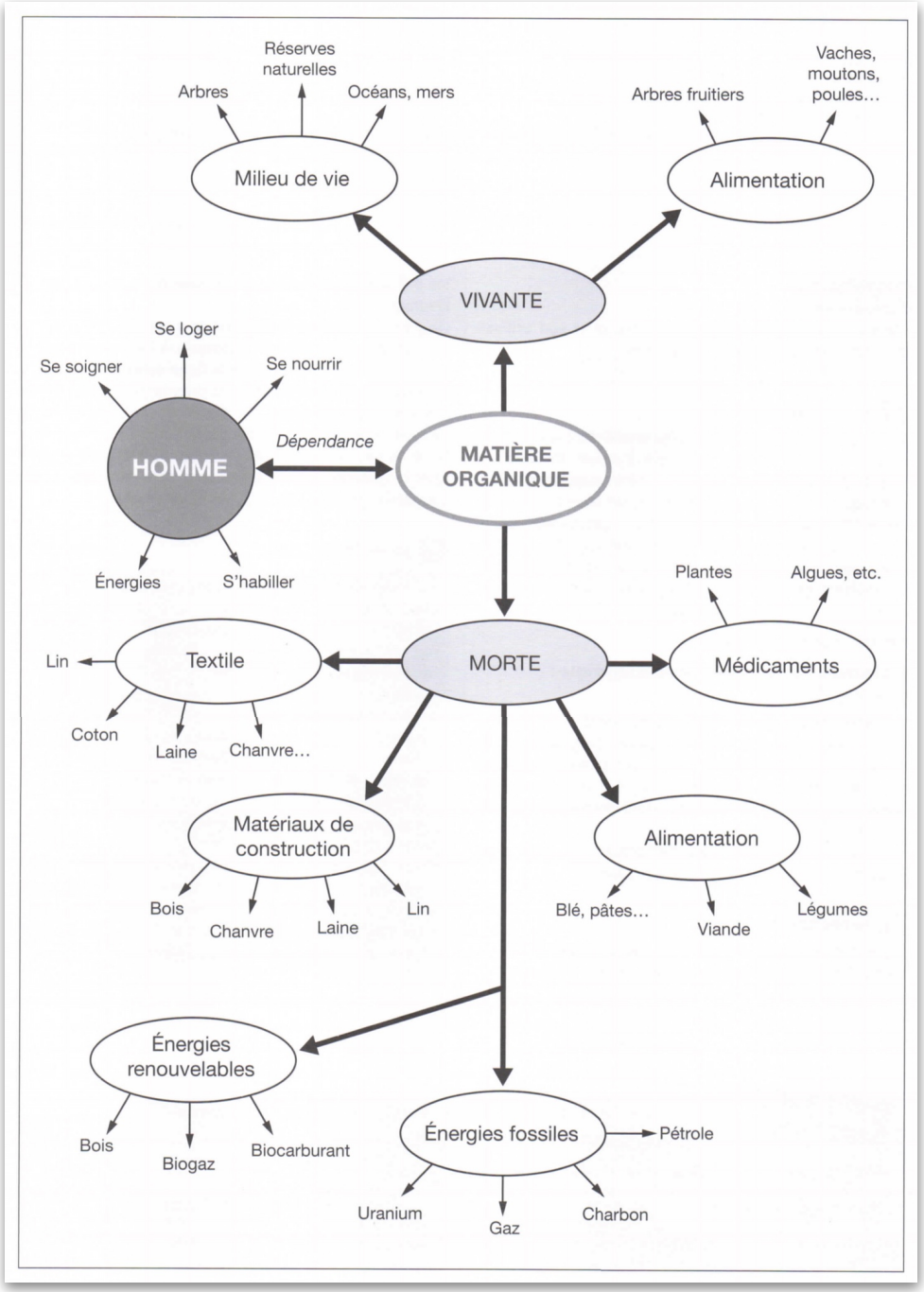

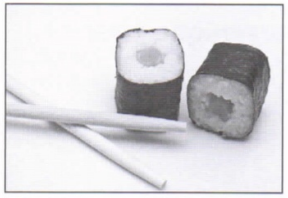

Sushis japonais (riz enroulé dans des feuilles d'algues)

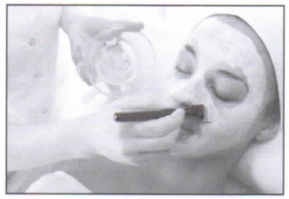

Masque purifiant à base d'algues

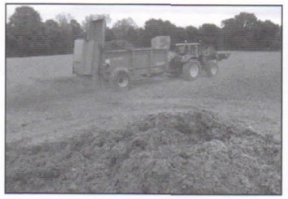

Algues utilisées comme engrais

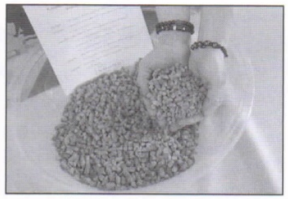

Litière pour chat à base d'algues

Quelle est la matière organique utilisée à chaque fois ?

_____